AKADEMIA SZACHOWA MĄDRYCH RODZICÓW

ZADANIA DODATKOWE DO CZĘŚCI 1

Na które pola może ruszyć się figura?

Zadanie nr 1

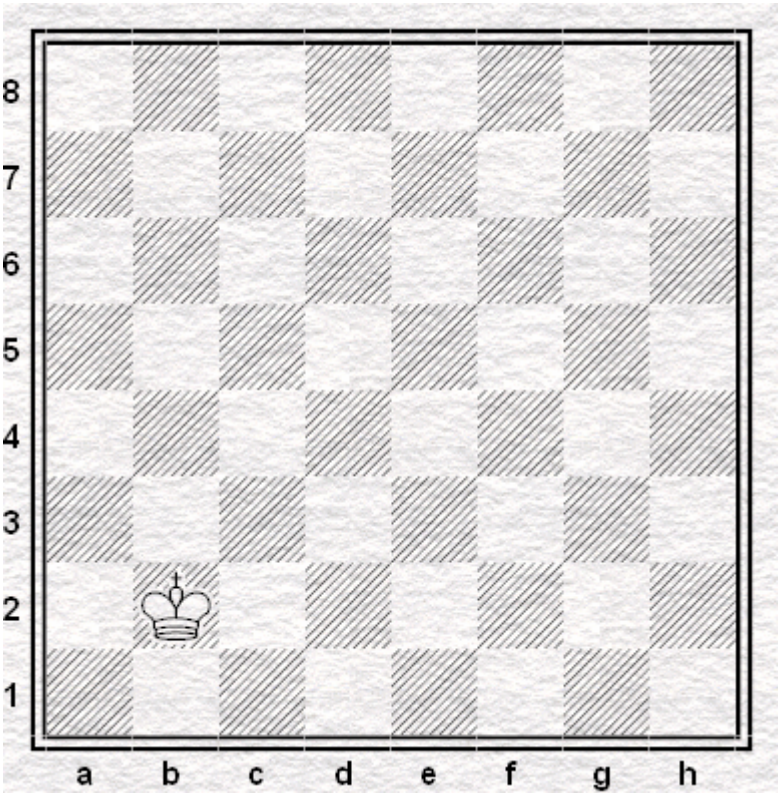

Zadanie nr 2

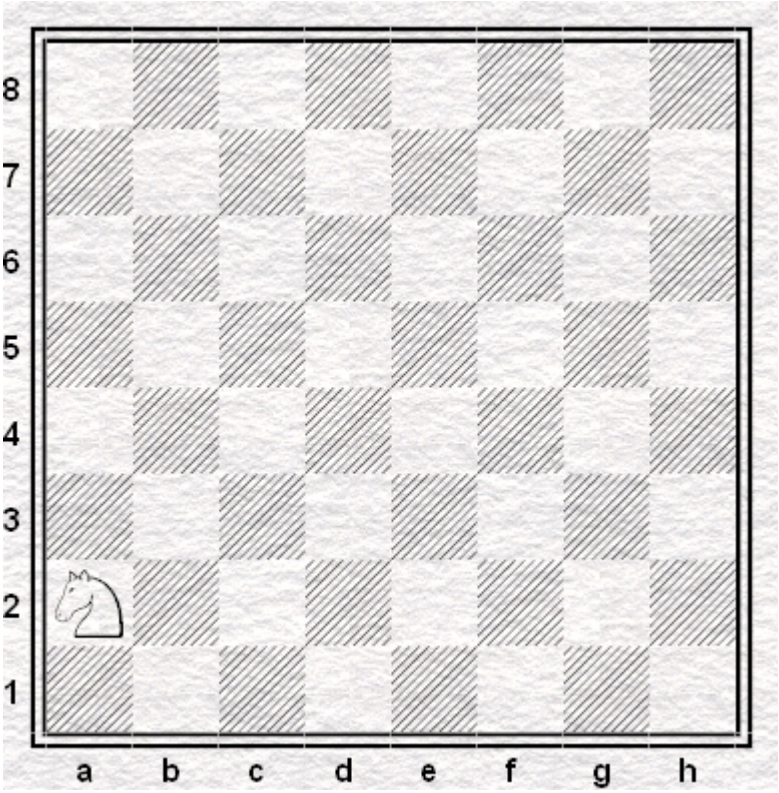

Zadanie nr 3

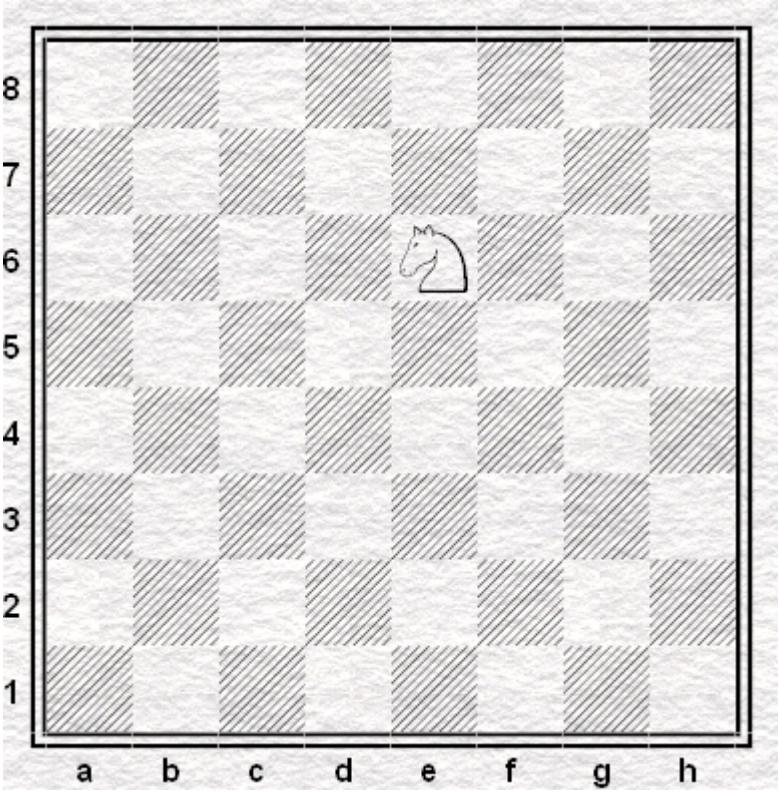

Gratuluję! :)

Rozwiązania:

Zadanie nr 1: a1, a2, a3, b3, c3, c2, c1, b1
Zadanie nr 2: b4, c3, c1
Zadanie nr 3: d8, f8, g7, g5, f4, d4, c5, c7

www.facebook.com/MichalKanarkiewicz
www.PierwszyRuch.pl

MĄDRZY-RODZICE.PL

www.madrzy-rodzice.pl
www.facebook.com/madrzyrodzice

dzieci.online

www.dzieci.online
www.facebook.com/dziecionline